TRENINGSOPPGAVER 1

– Skriv trekkene med sjakknotasjon.

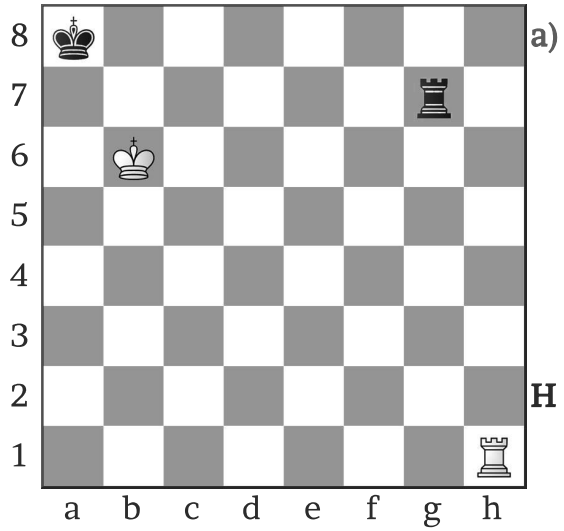

Hva vil du gjøre som hvit?

Svar:

Diagram 11

Hva vil du gjøre som svart?

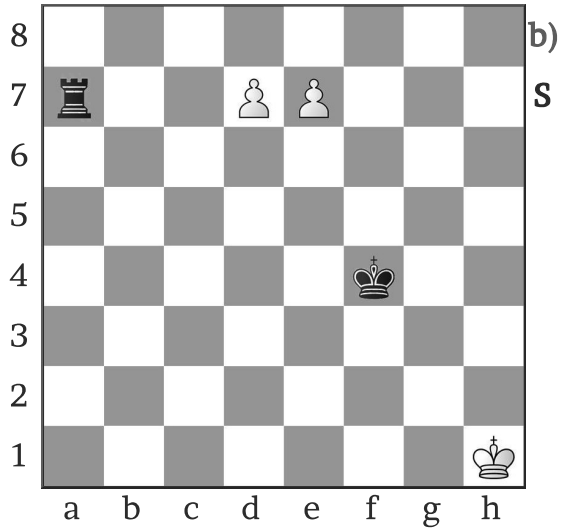

Svar:

Diagram 12

Hva vil du gjøre som hvit?

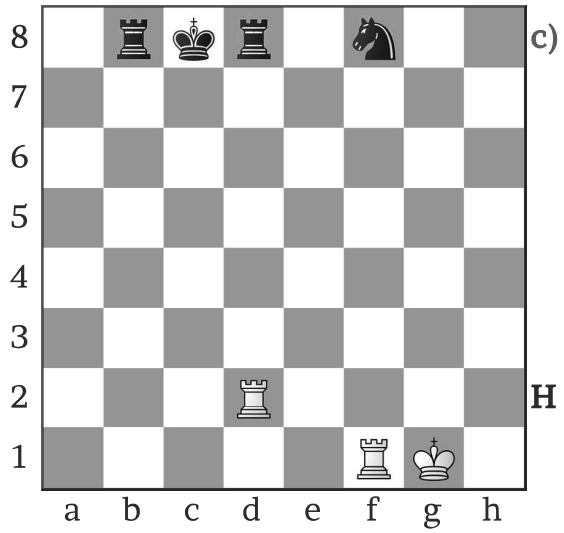

Svar:

Diagram 13

Hva vil du gjøre som svart?

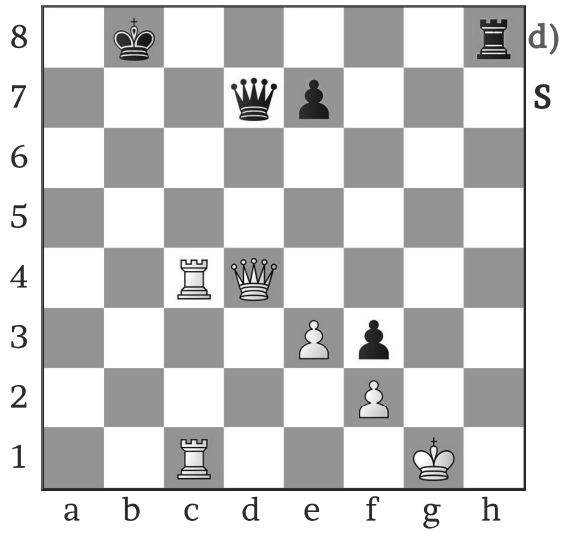

Svar:

Diagram 14